ちがうところをみつけましょう。７つあります。

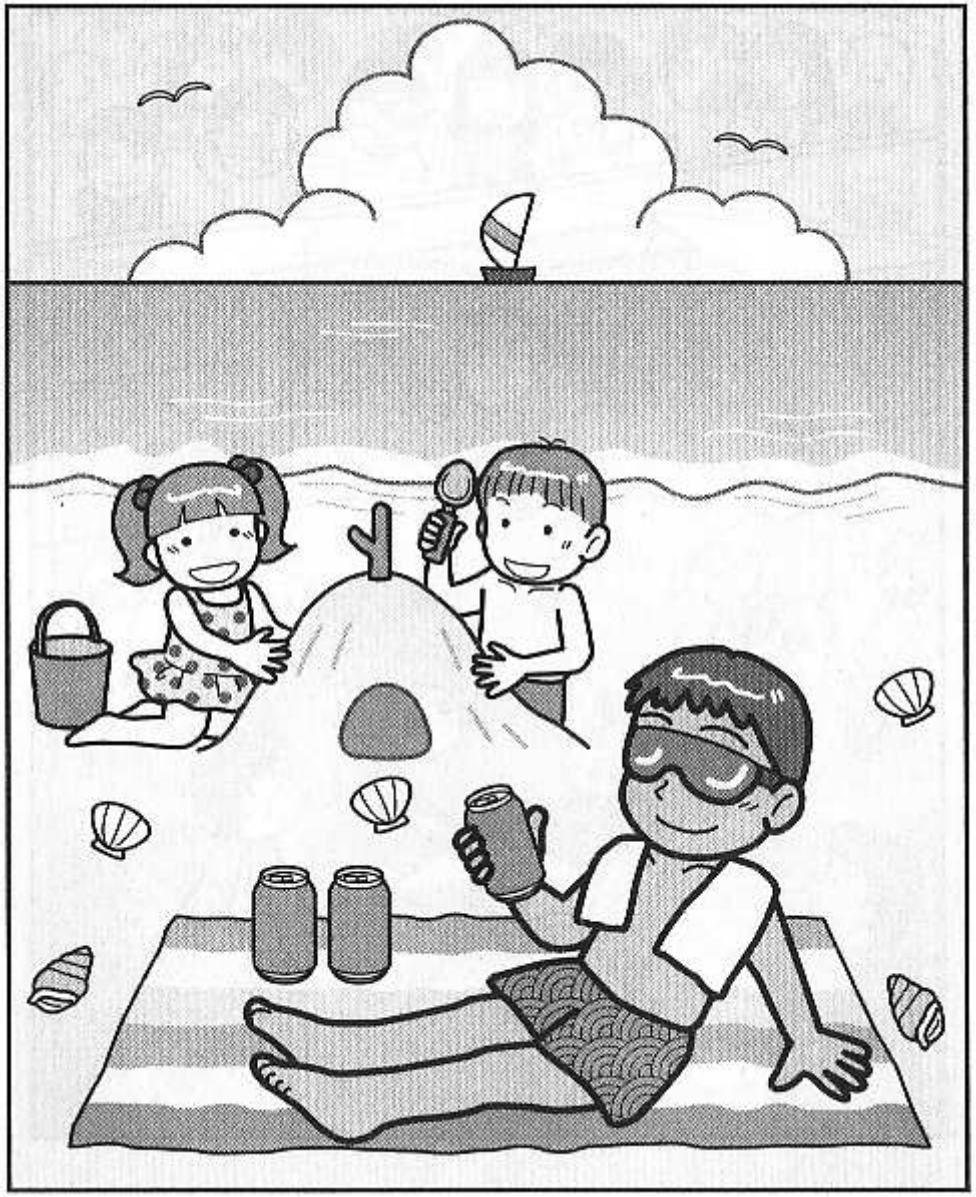

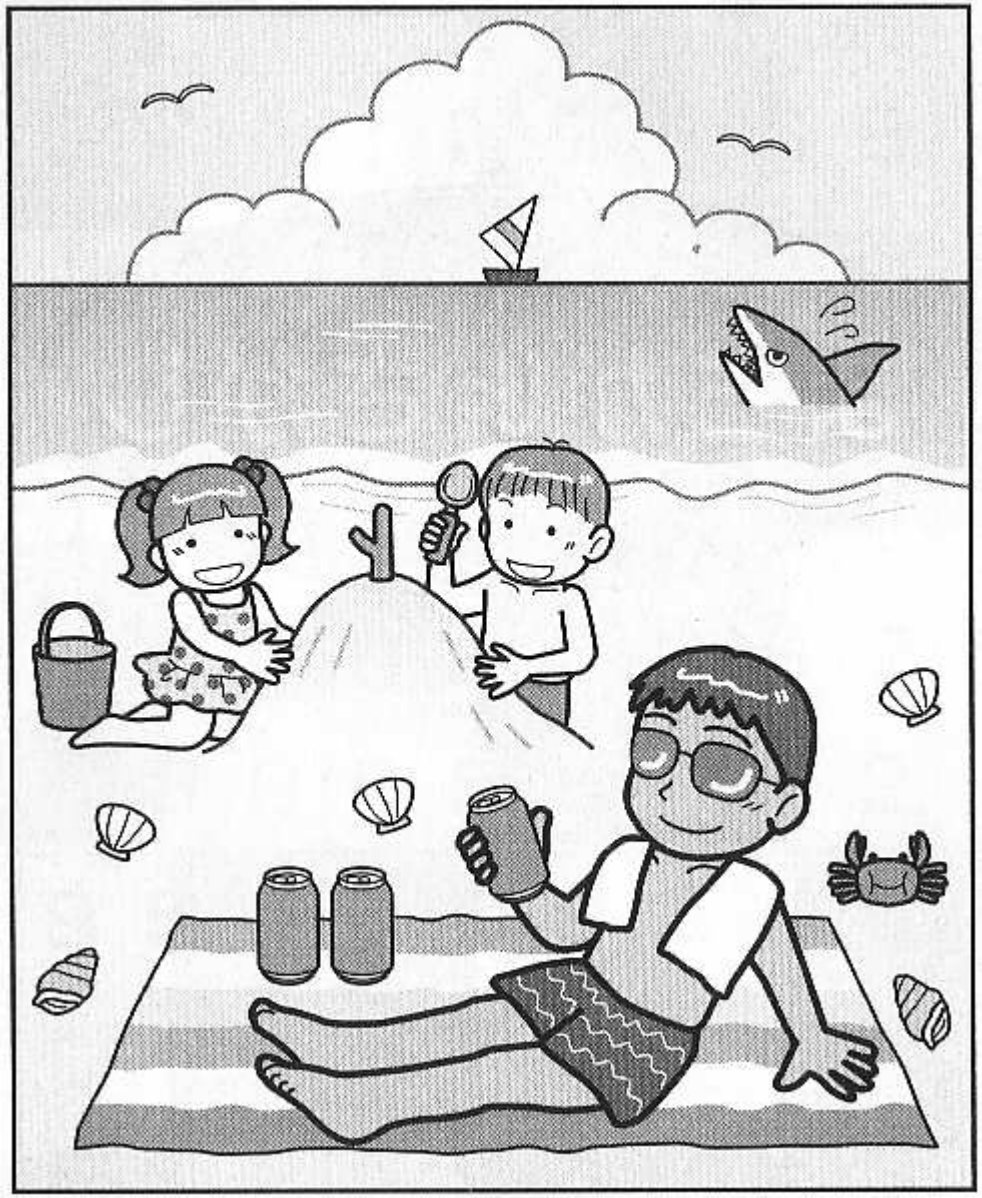

ちがうところをみつけましょう。７つあります。

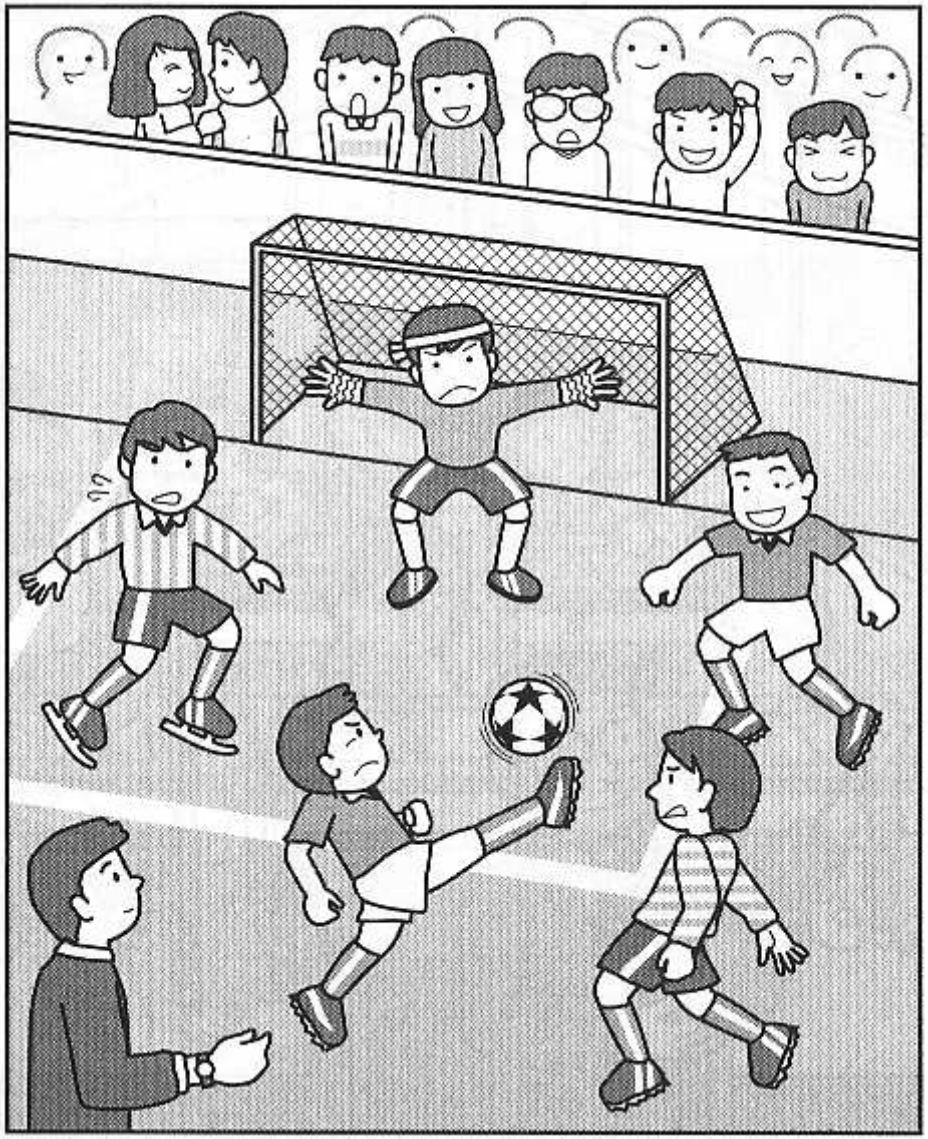

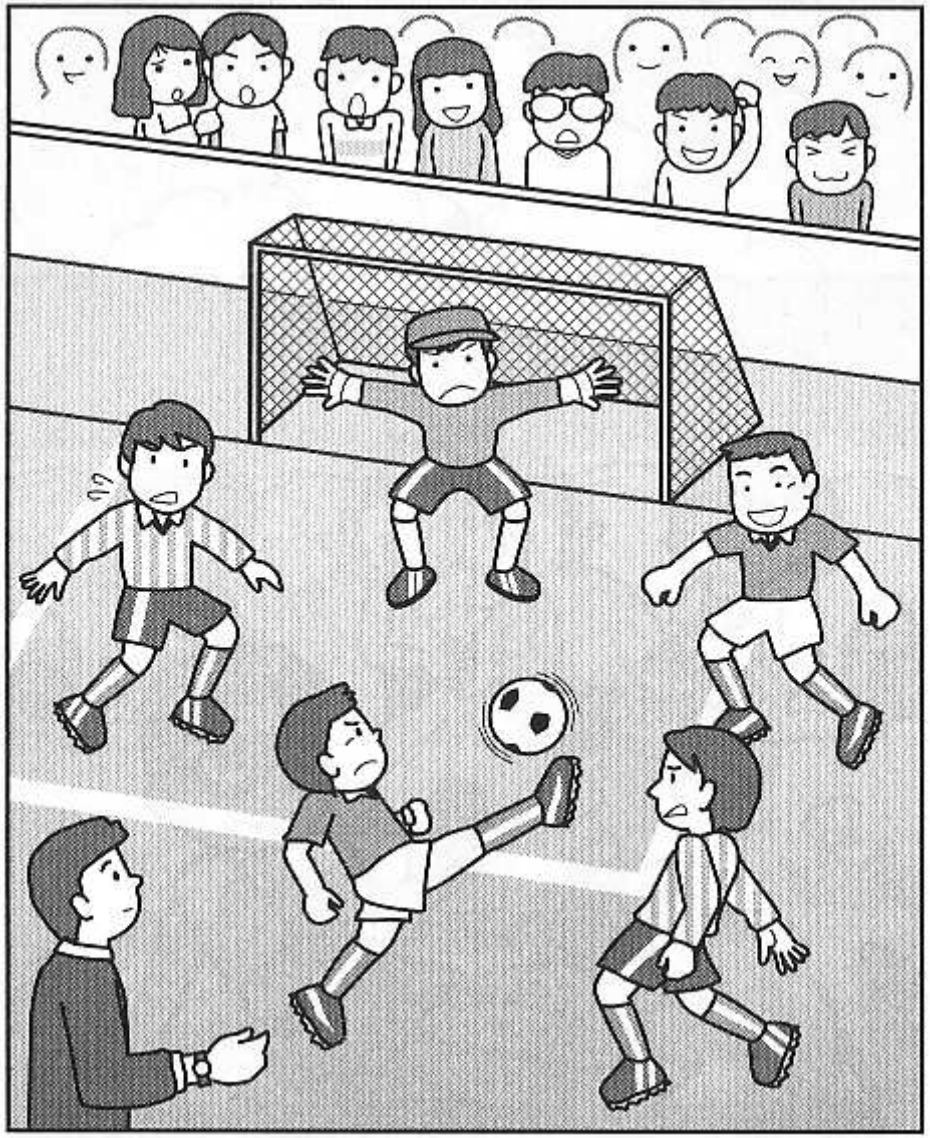

ちがうところをみつけましょう。７つあります。

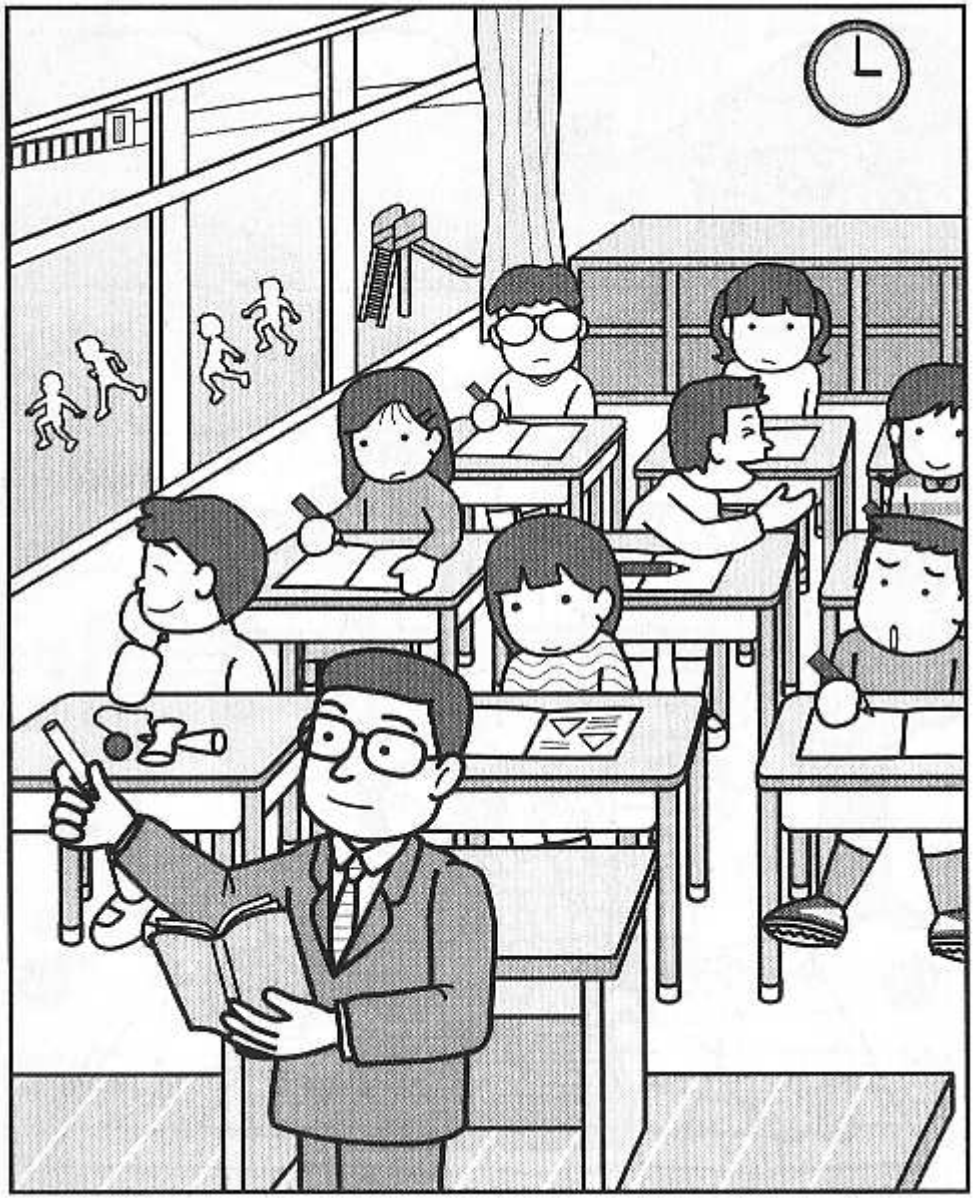

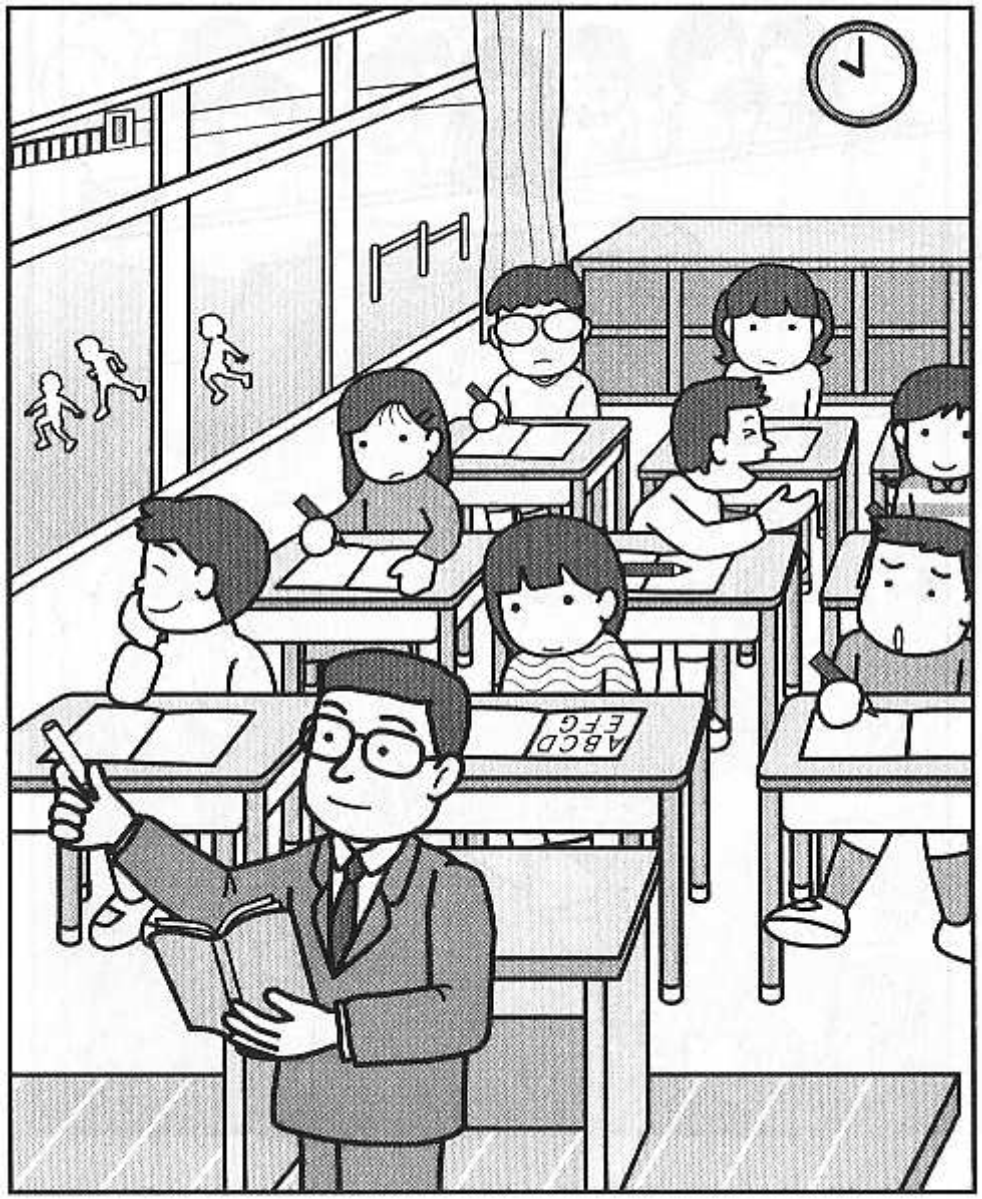

ちがうところをみつけましょう。７つあります。

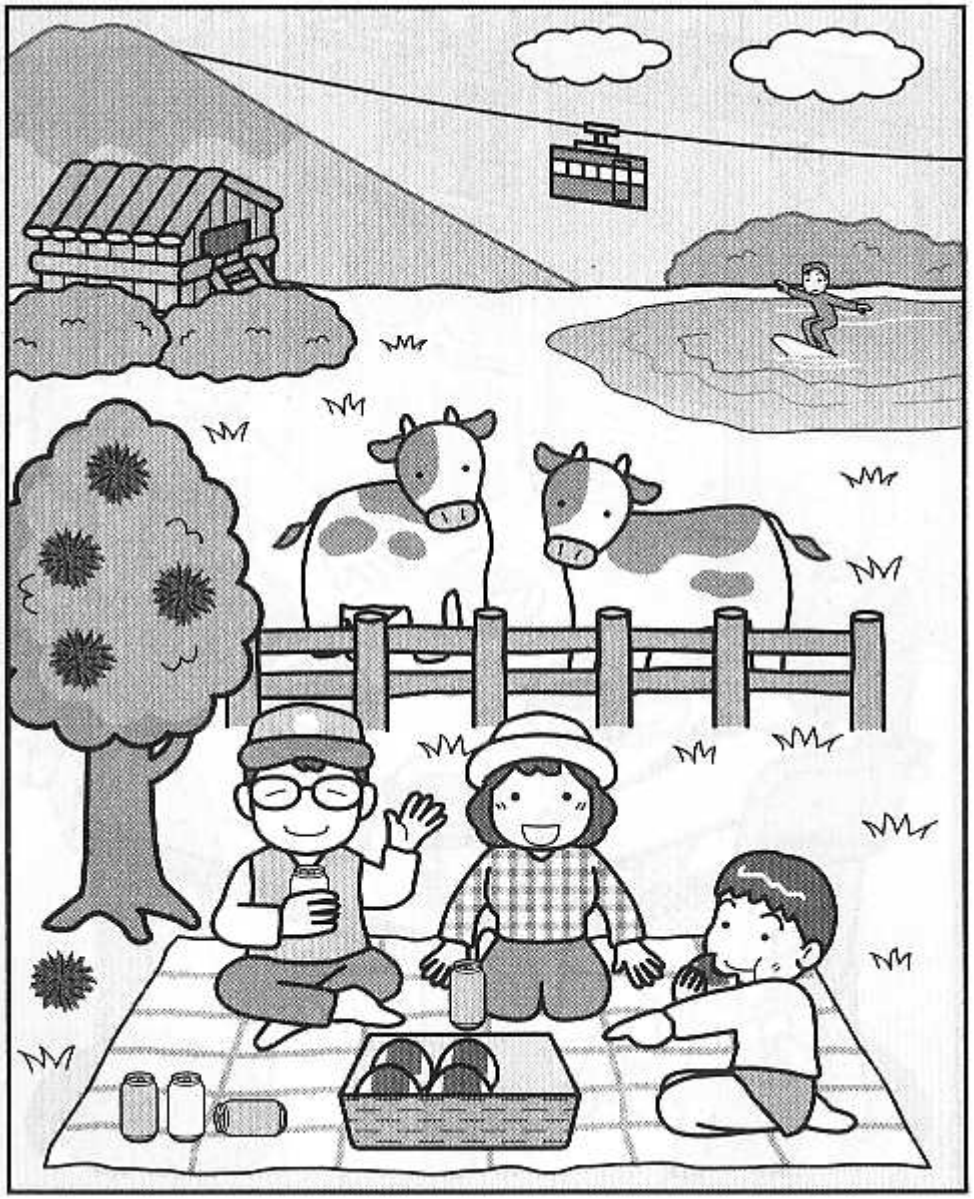

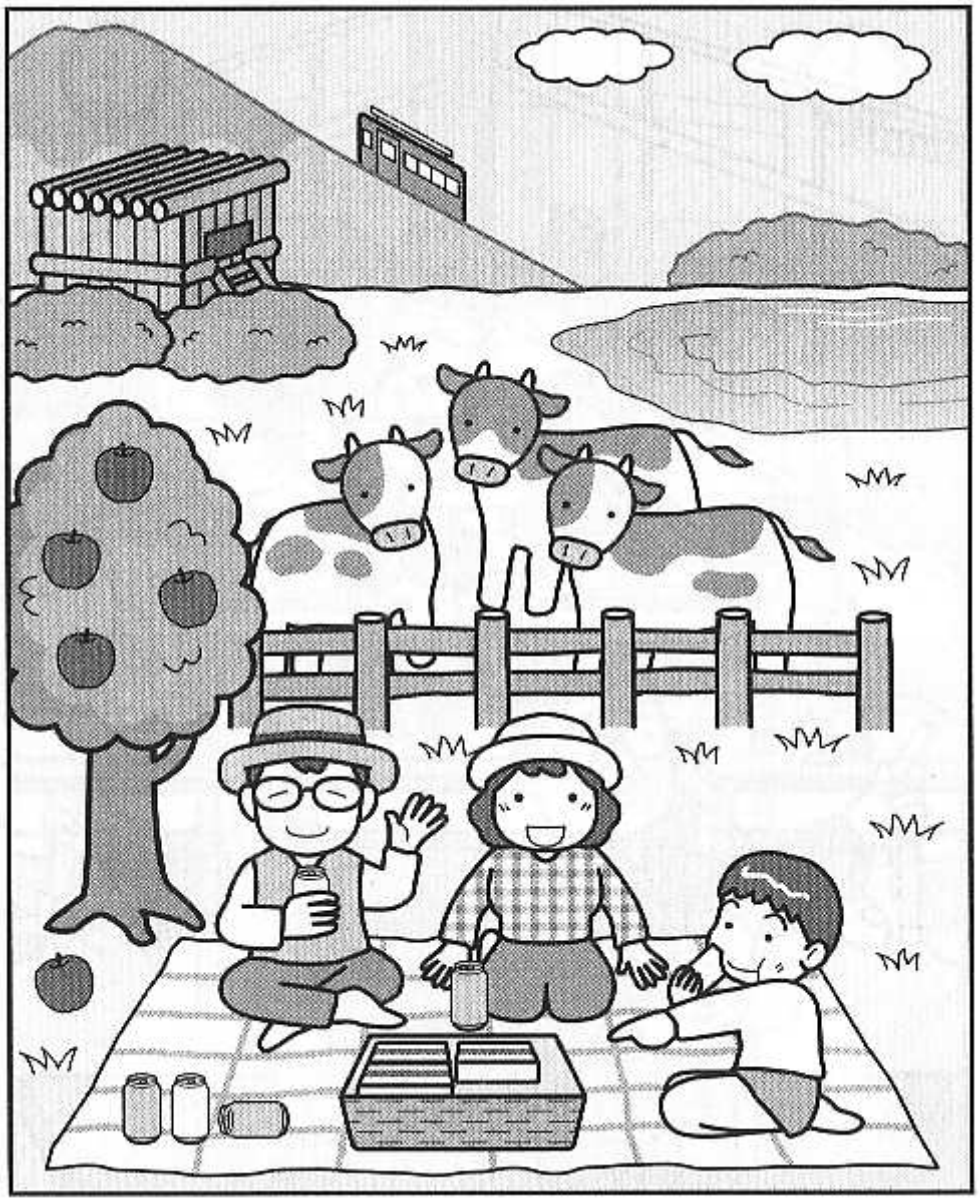

ちがうところをみつけましょう。７つあります。

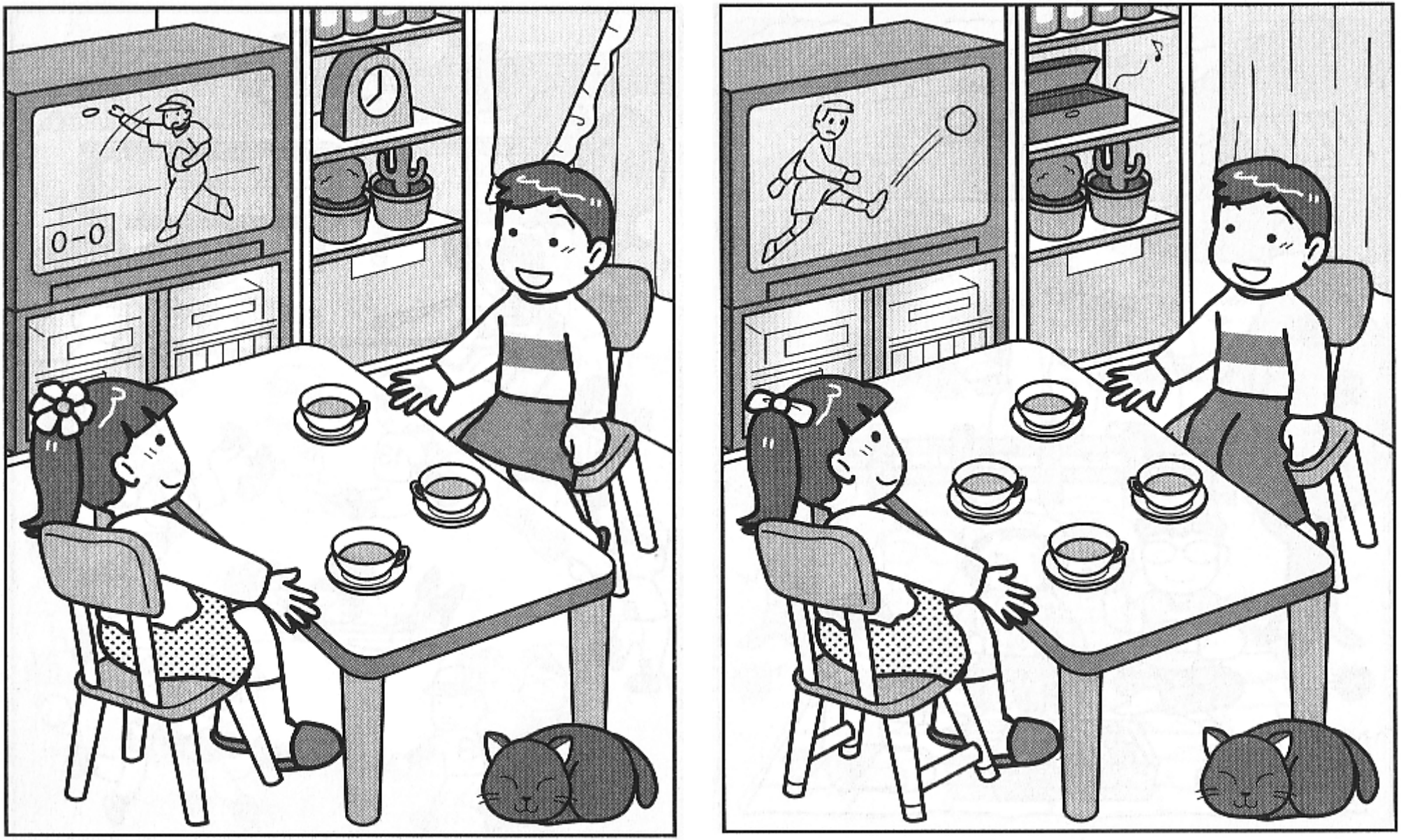

ちがうところをみつけましょう。７つあります。

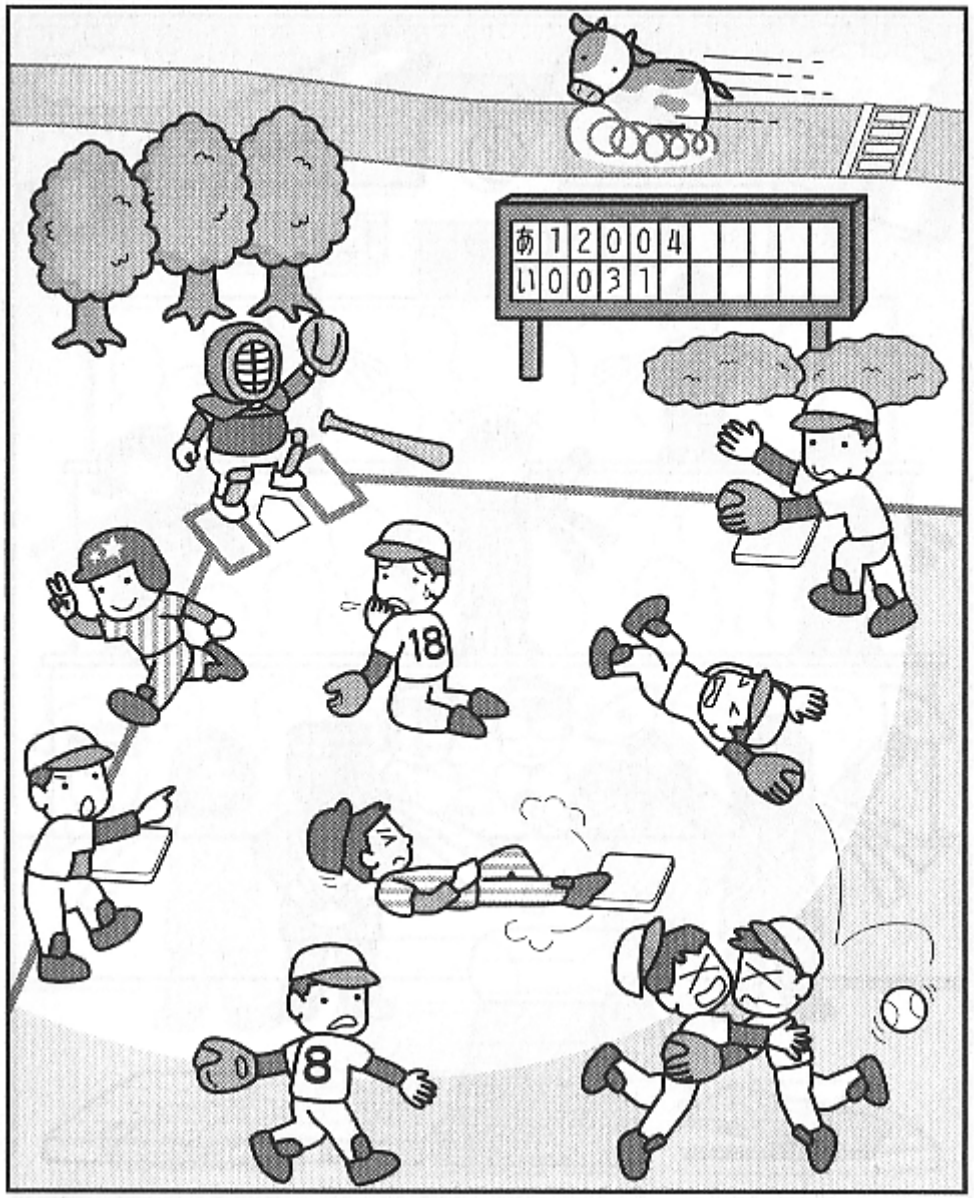

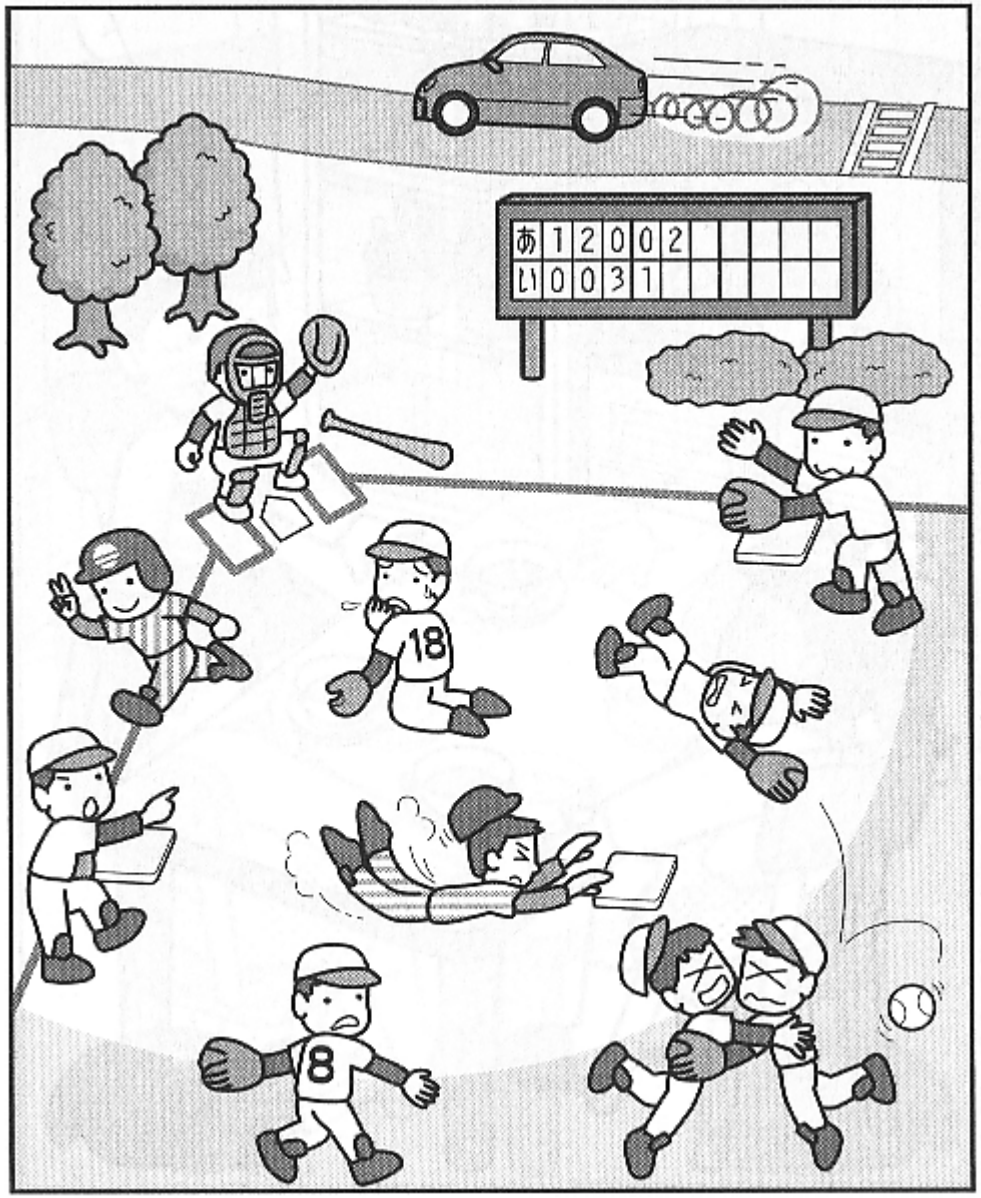

ちがうところをみつけましょう。７つあります。

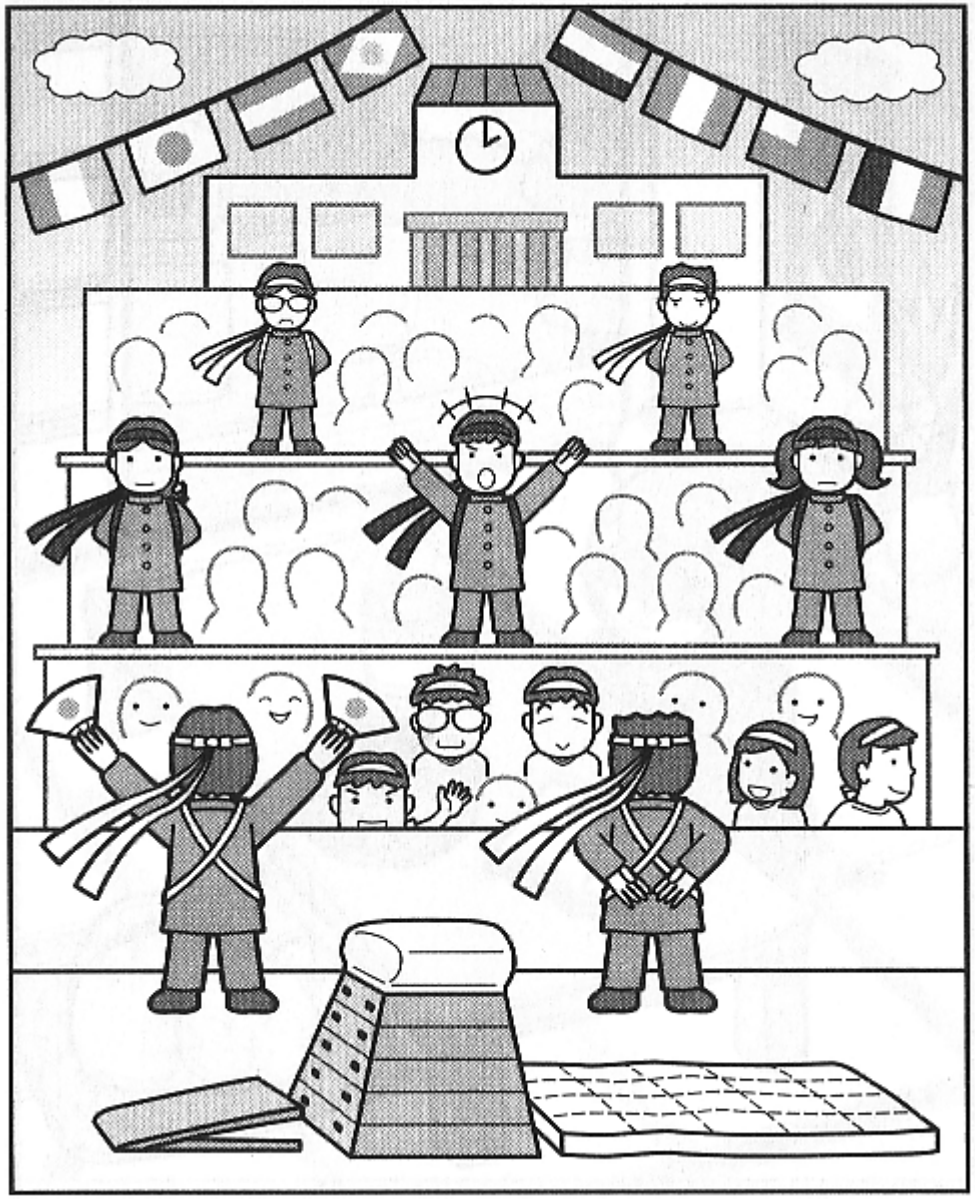

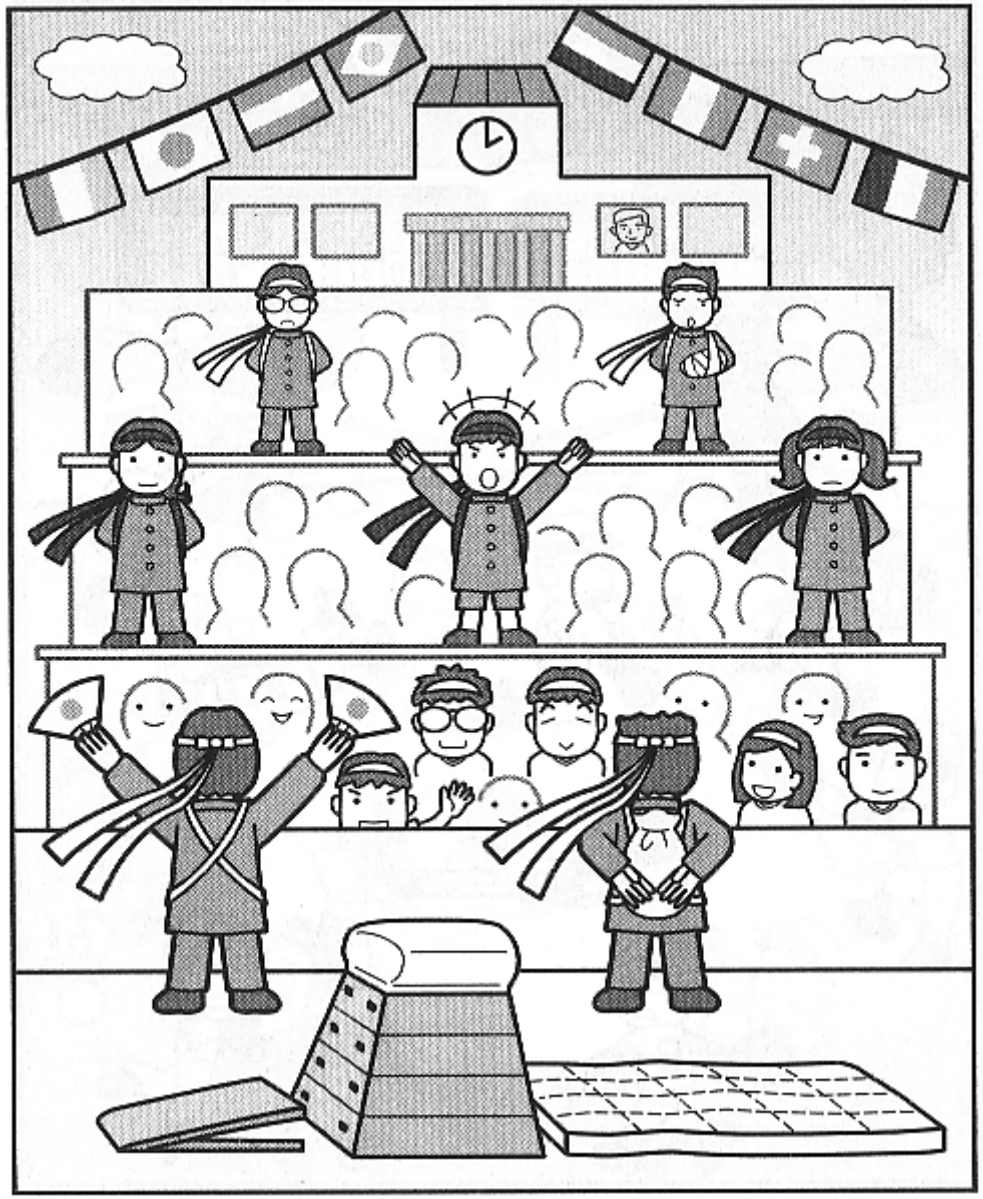

左右対称でない所をさがしましょう。５つあります。

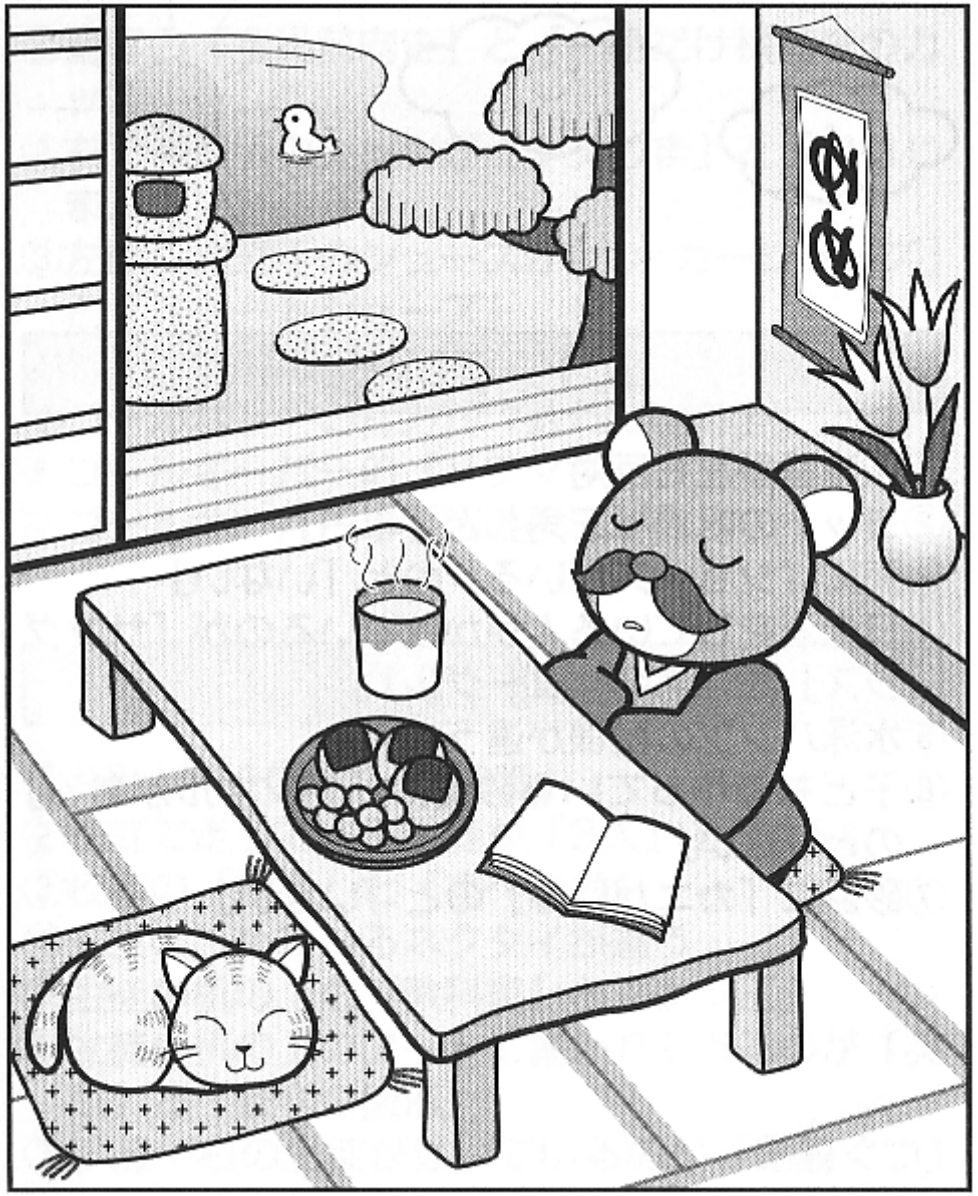

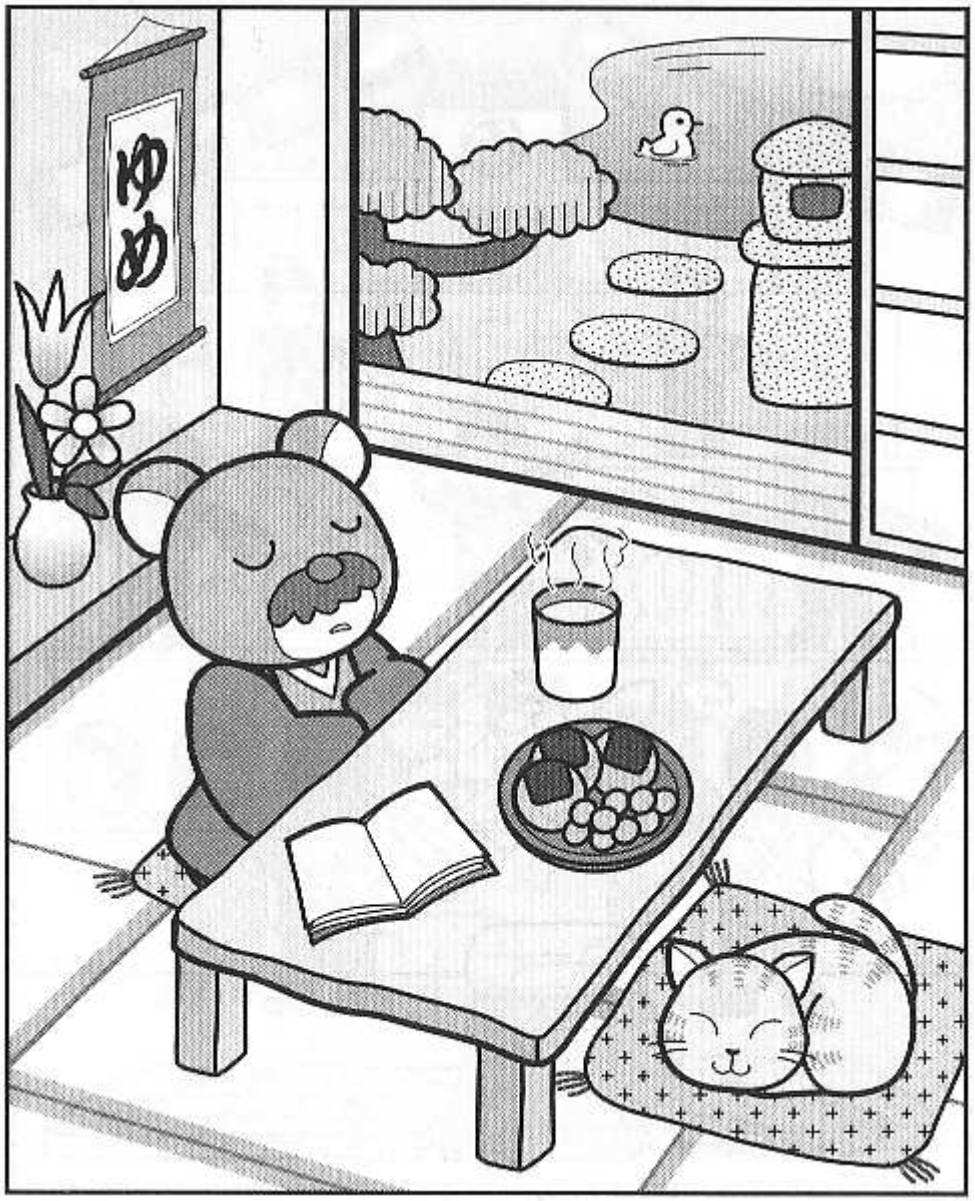